1.

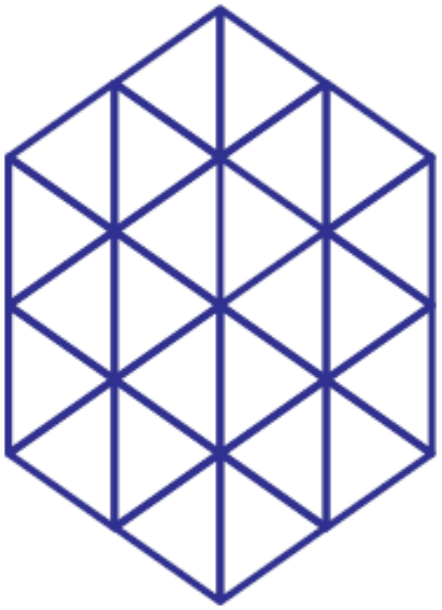

Колку триаголници има на сликата?
Заокружи го точниот одговор.

38 44 50

2.

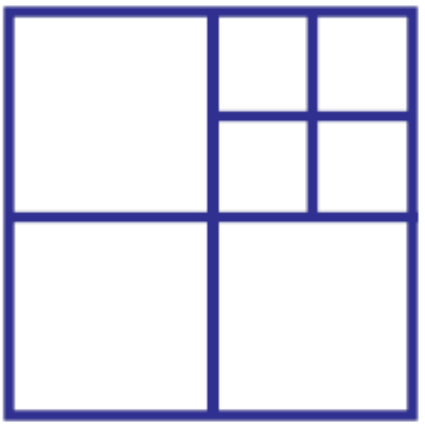

Колку квадрати има на сликата?
Заокружи го точниот одговор.

8 9 10

3.

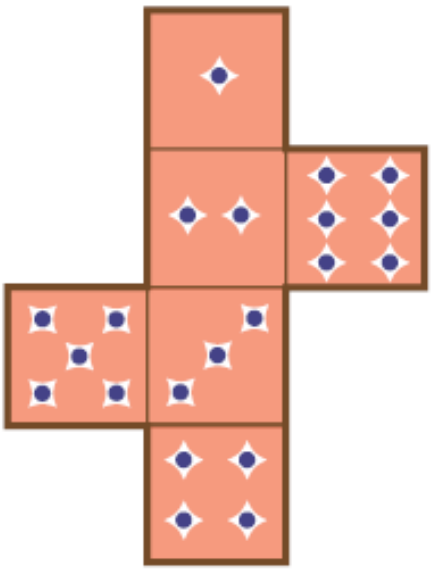

Која коцка може да се состави од дадената мрежа?
Заокружи го бројот пред точниот одговор.

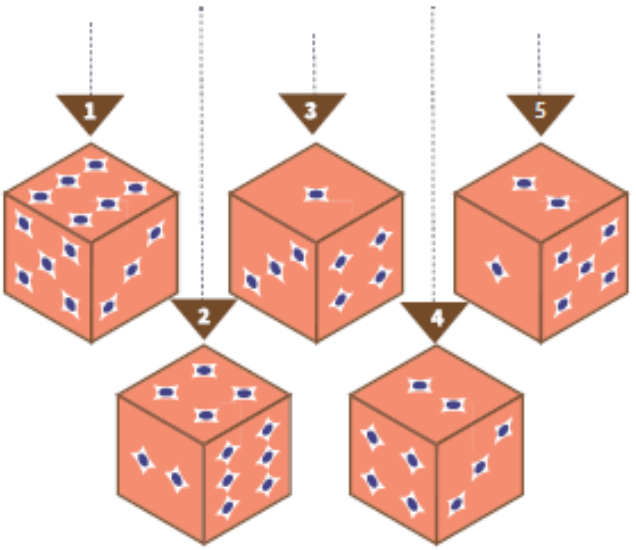

resursi.literatura.mk

4.

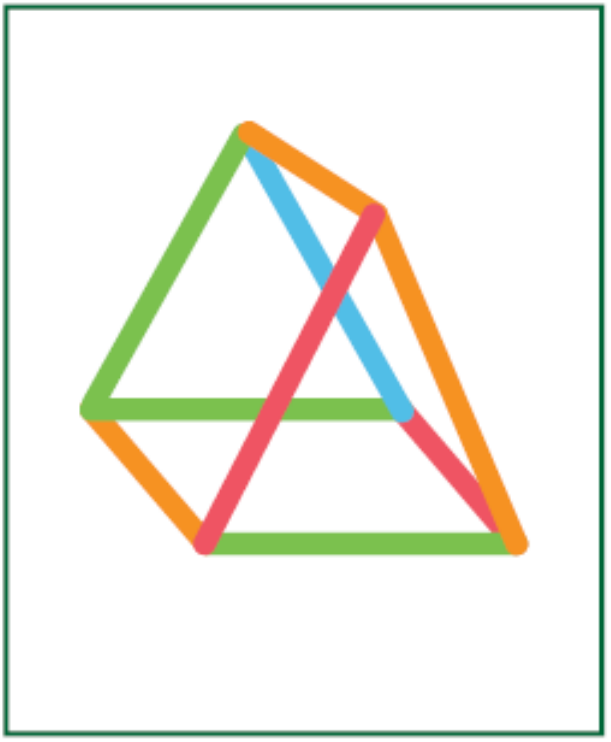

На која слика е даден погледот одозгора на дадената 3Д-форма? Заокружи го бројот на точниот одговор.

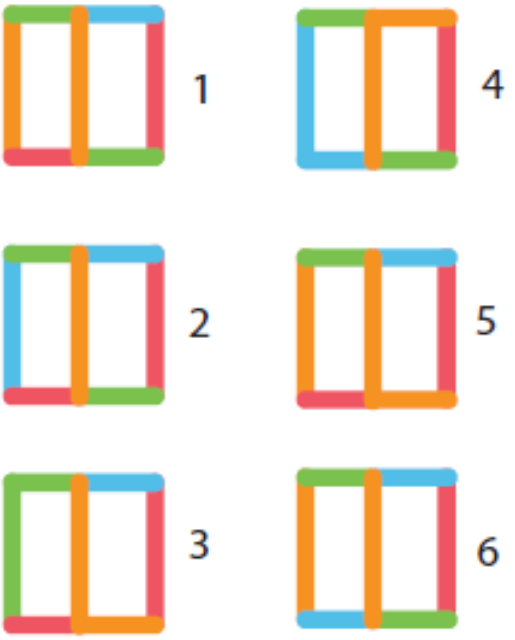

5. Колку коцки има на секоја слика? Заокружи го точниот одговор.

А.

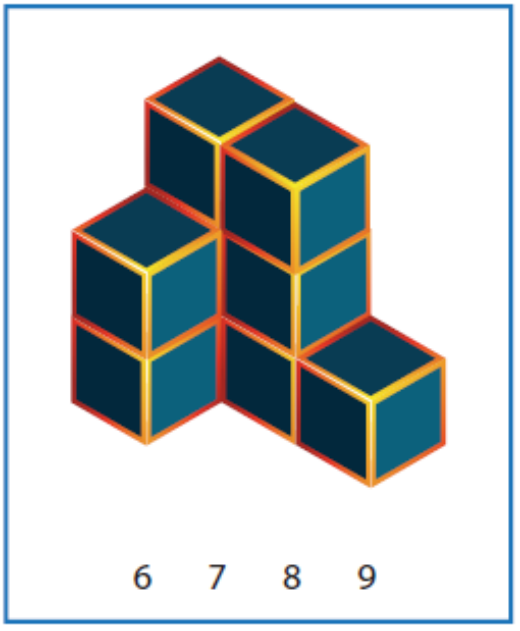

Б.

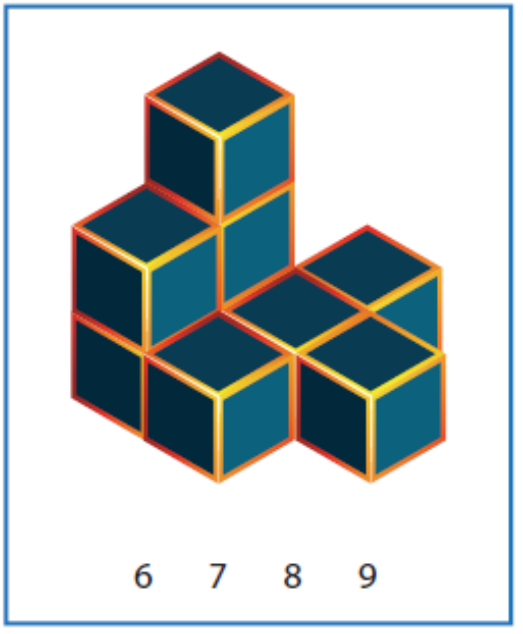

resursi.literatura.mk

6.

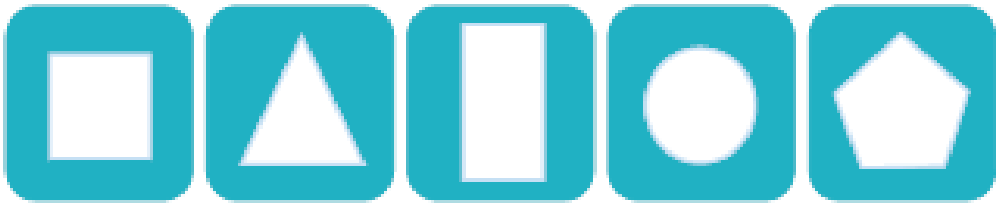

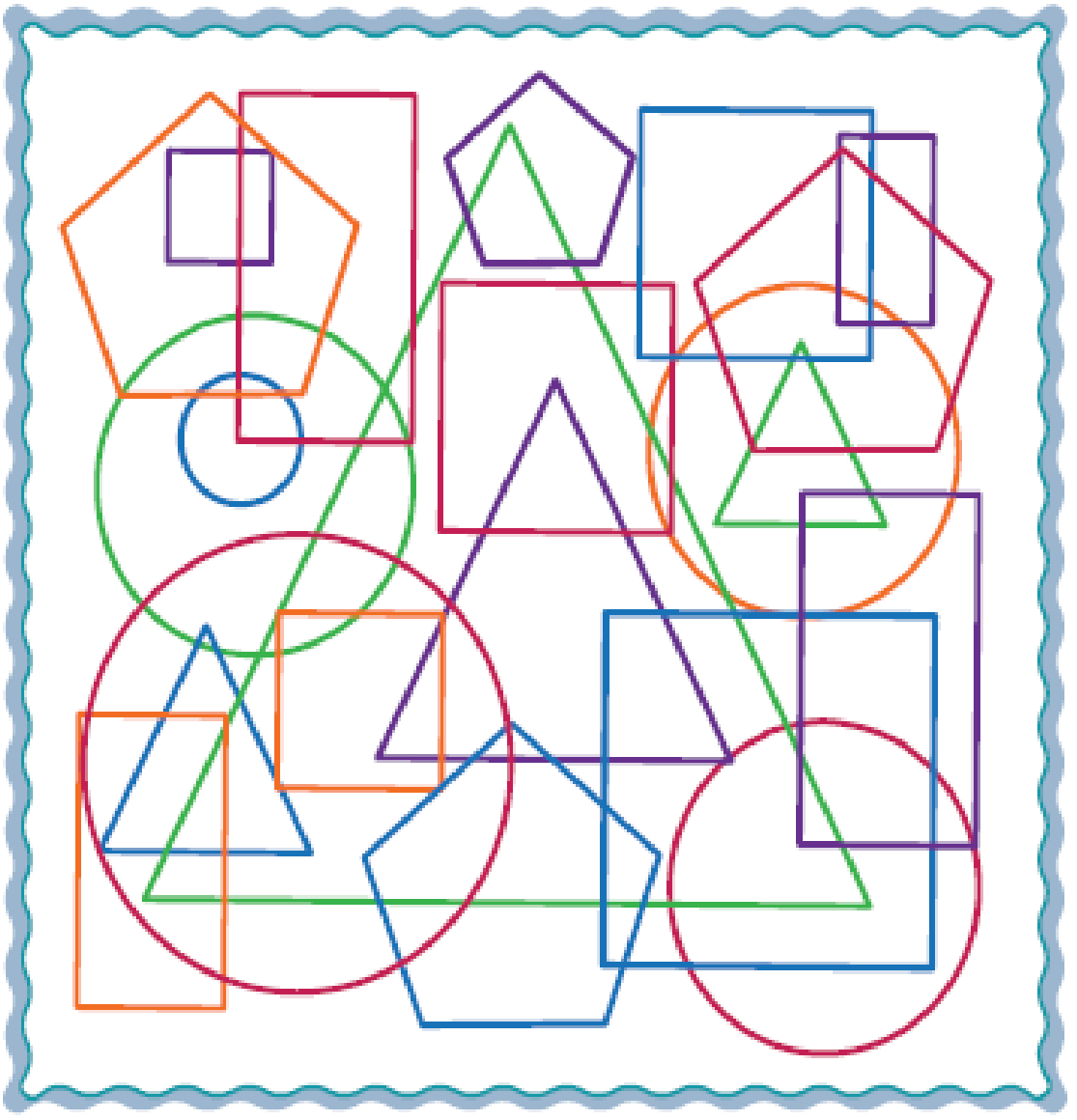

Изброј и запиши по колку има од секоја форма.

Решенија

1. има 38 триаголници

2. има 9 квадрати

3. коцка број 5

4. поглед број 5

5. А. има 9 коцки, Б. има 9 коцки

6.

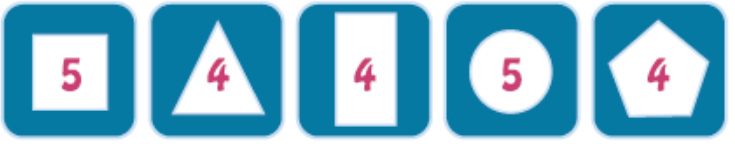