1. Колку течност има во секое шише? Прочитај и запиши во празното поле под секое шише. Првиот пример е веќе решен.

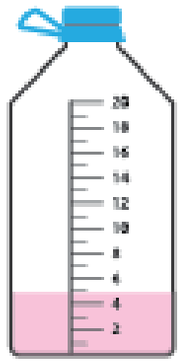

5 литри

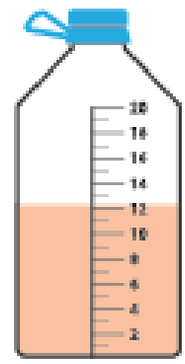

_____ литри

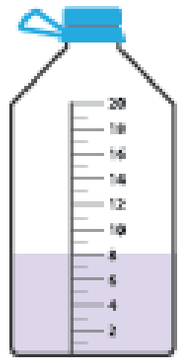

_____ литри

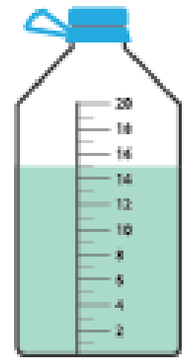

_____ литри

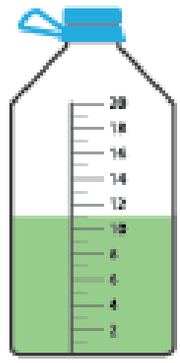

_____ литри

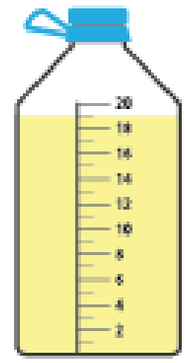

_____ литри

Повеќе задачи ќе најдете во Збирката задачи со тестови по математика за 2 одделение.
Со клик на сликата се овозможува пристап до интернет-страницата за нарачка.

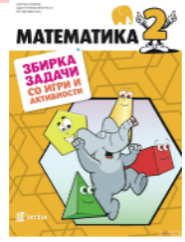

resursi.literatura.mk

2.

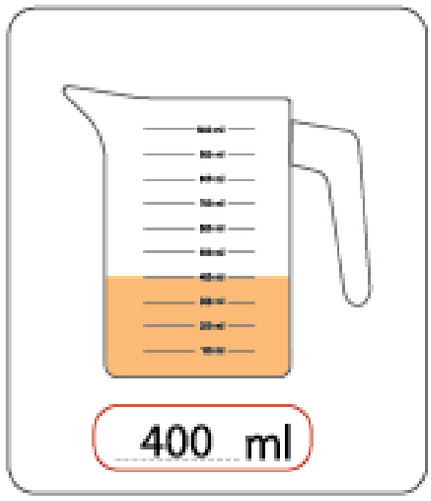

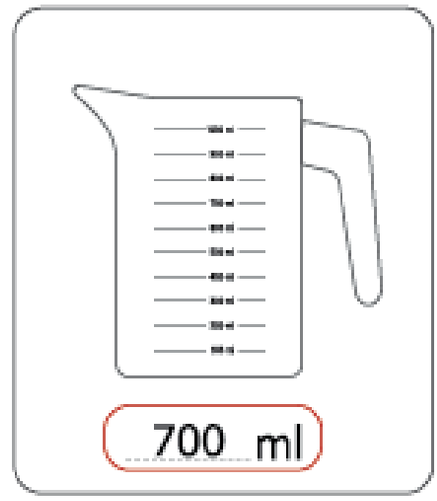

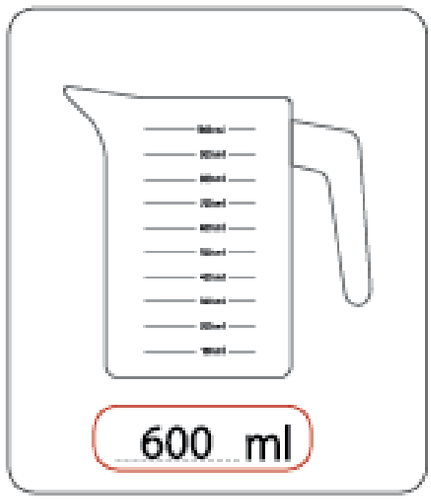

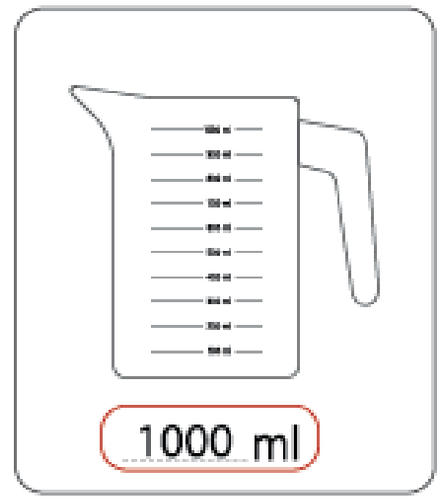

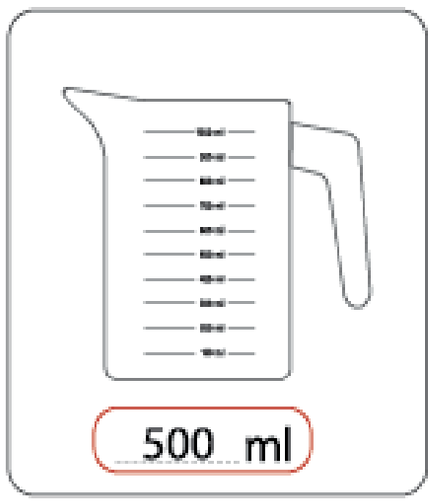

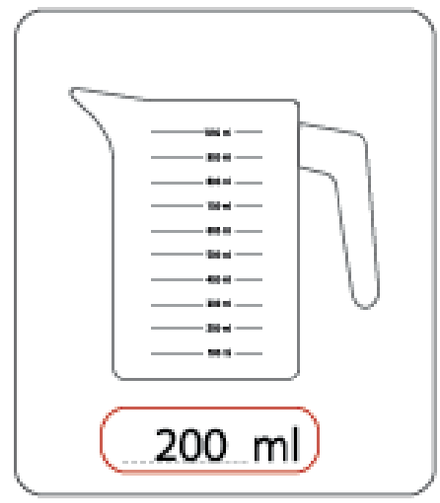

Колку течност треба да има во секое шише? Прочитај и обој го секое шише. Првиот пример е веќе решен. (ml = милилитри)

Повеќе задачи ќе најдете во Збирката задачи со тестови по математика за 2 одделение.
Со клик на сликата се овозможува пристап до интернет-страницата за нарачка.

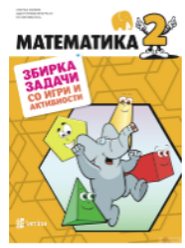

resursi.literatura.mk

3. Даден е волуменот на вкупната течност. Одреди го волуменот на еден сад.

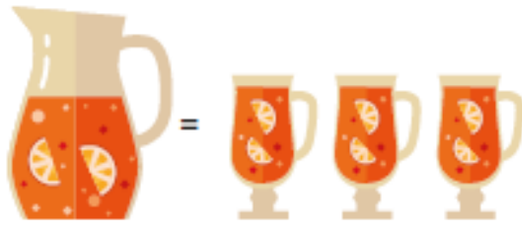

А)

волуменот на 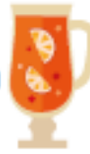 = ___ мерни единици

↑ 6 мерни единици

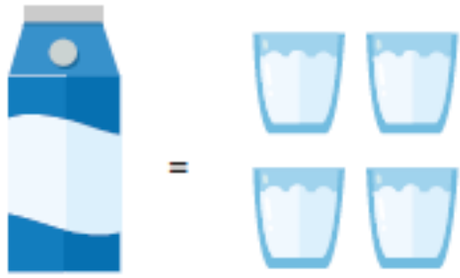

Б)

волуменот на 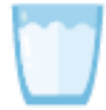 = ___ мерни единици

↑ 20 мерни единици

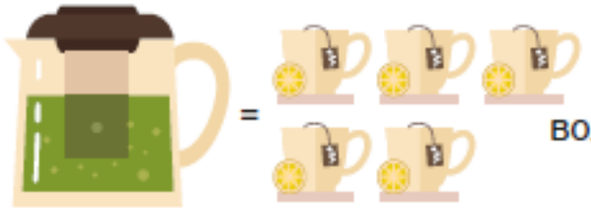

В)

волуменот на 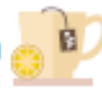 = ___ мерни единици

↑ 30 мерни единици

Повеќе задачи ќе најдете во Збирката задачи со тестови по математика за 2 одделение.
Со клик на сликата се овозможува пристап до интернет-страницата за нарачка.

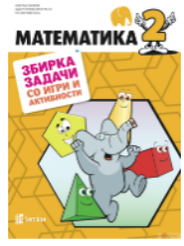

resursi.literatura.mk