1.

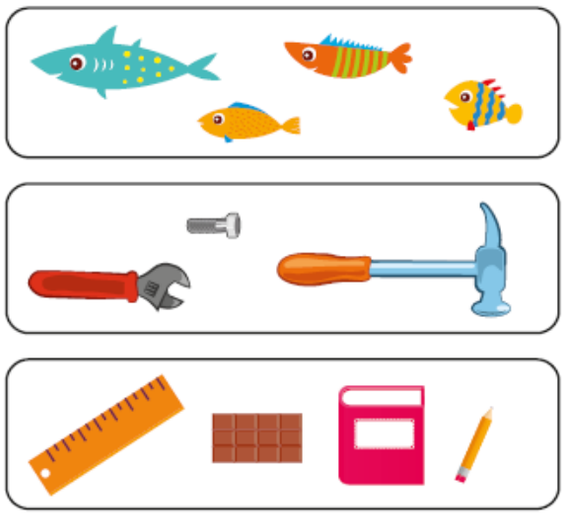

Заокружи го предметот со најголема должина.

2.

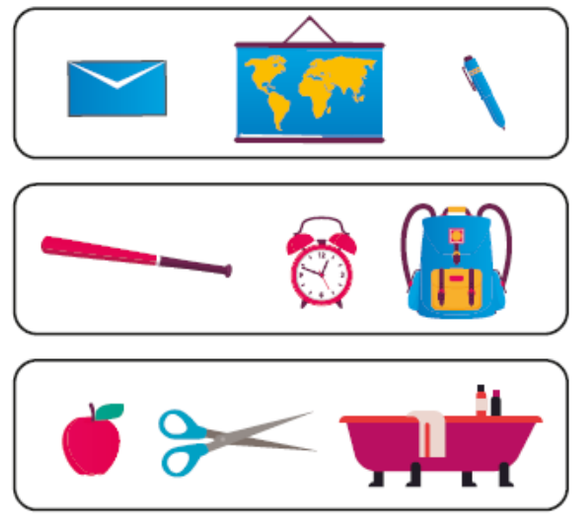

Пречкртај го предметот со најмала должина.

2.

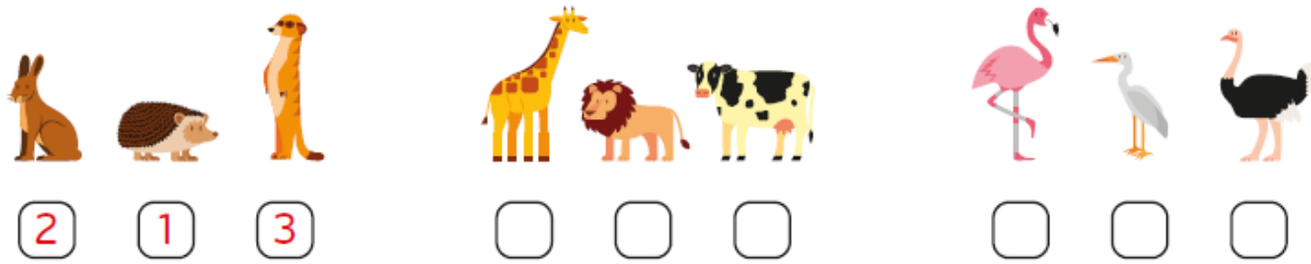

Подреди ги предметите по висина како што е прикажано на примерот.

3.

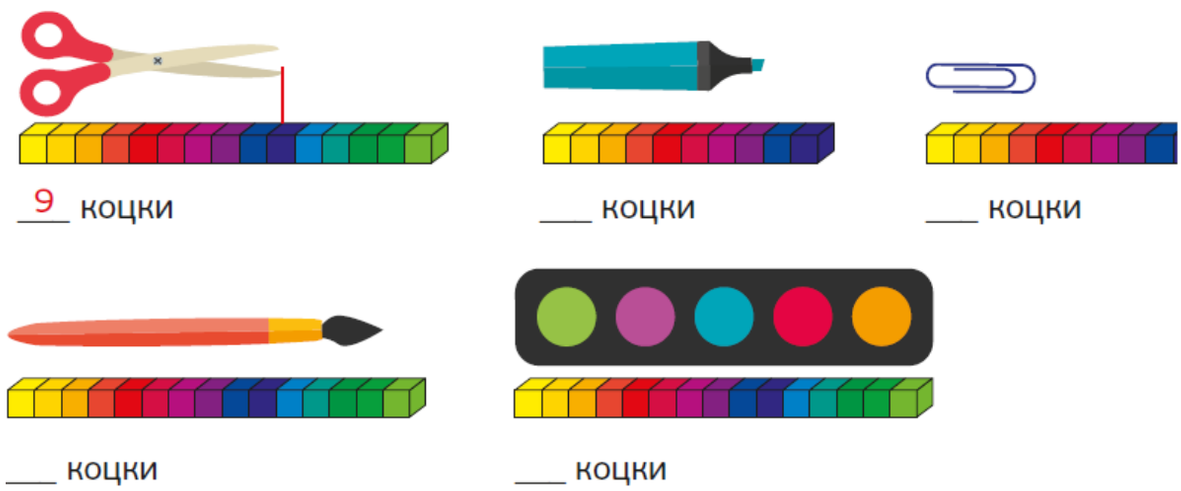

Запиши ја должината на секој предмет. Првиот пример е решен.

Повеќе задачи ќе најдете во Збирката задачи со активности и по математика за 1 одделение. Со клик на сликата се овозможува пристап до интернет-страницата за нарачка.

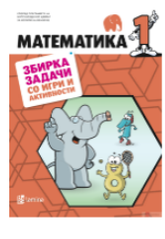

resursi.literatura.mk

4.

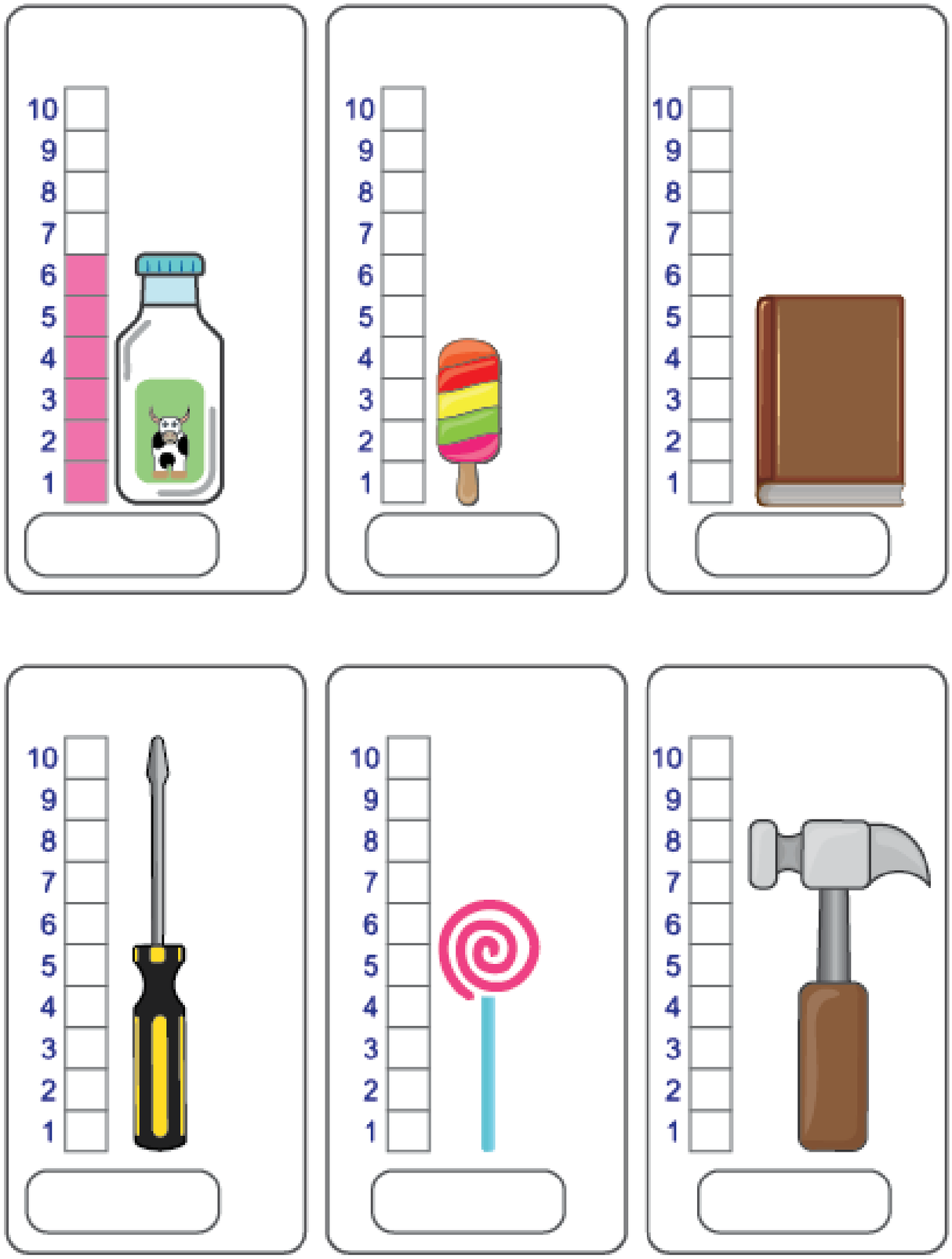

Колку квадратчиња е висината на секој предмет? Обој. Првиот пример е решен.

Повеќе задачи ќе најдете во Збирката задачи со активности и по математика за 1 одделение. Со клик на сликата се овозможува пристап до интернет-страницата за нарачка.

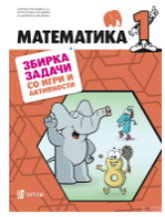

resursi.literatura.mk