1.

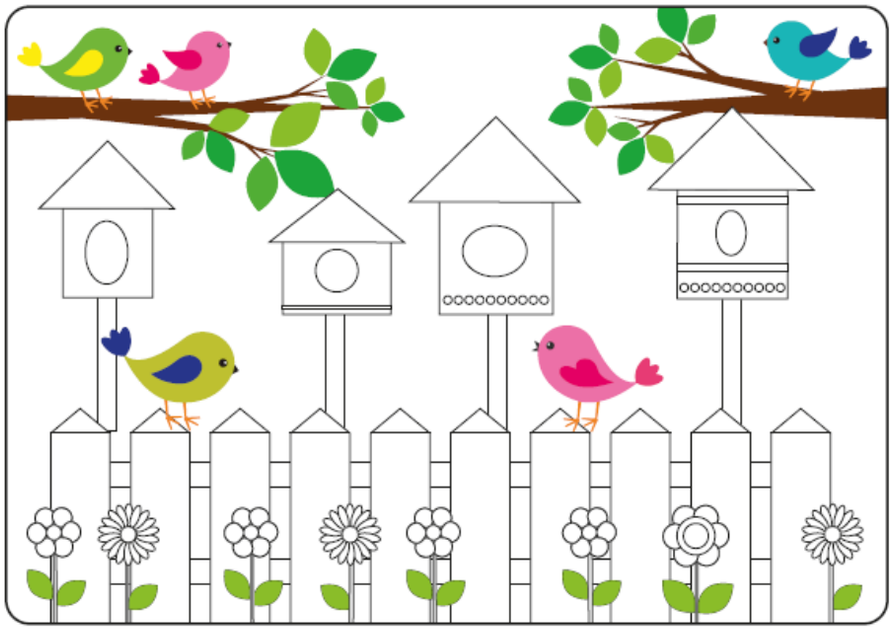

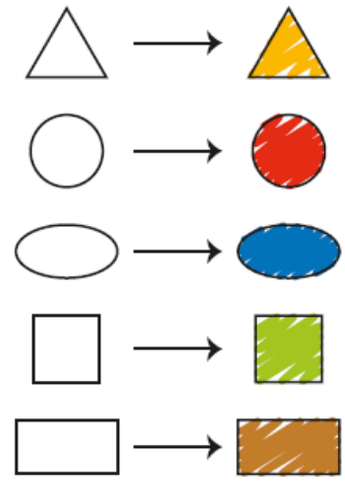

Обој.

2.

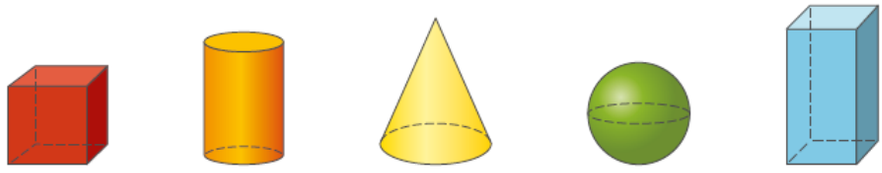

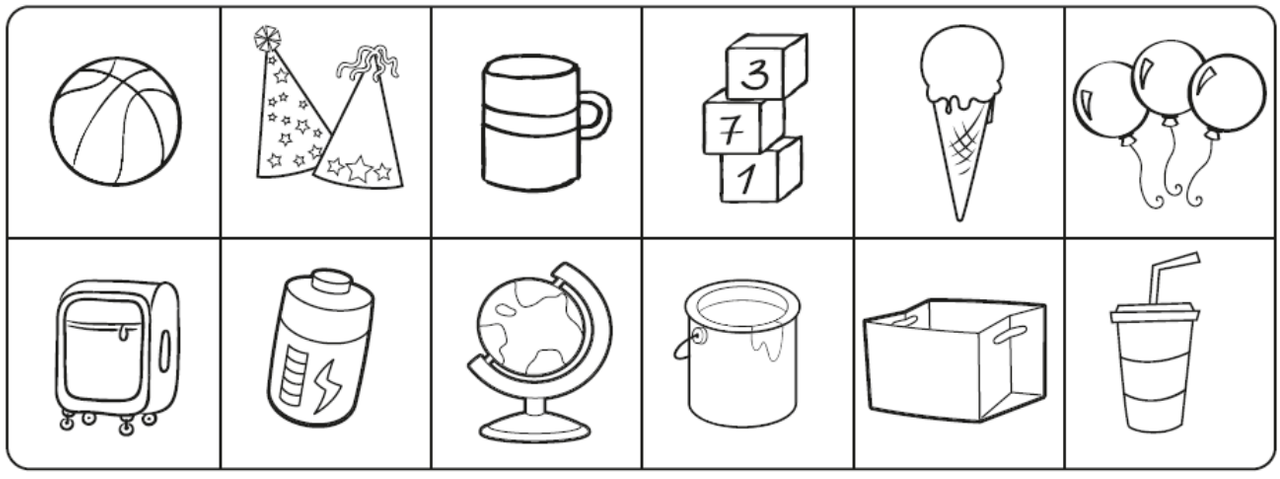

Обој ги 3Д-формите како што е наведено.

Повеќе задачи ќе најдете во Збирката задачи со тестови по математика за 2 одделение.
Со клик на сликата се овозможува пристап до интернет-страницата за нарачка.

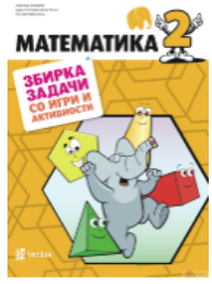